Les angles droits

- J'utilise une équerre pour trouver les angles droits.

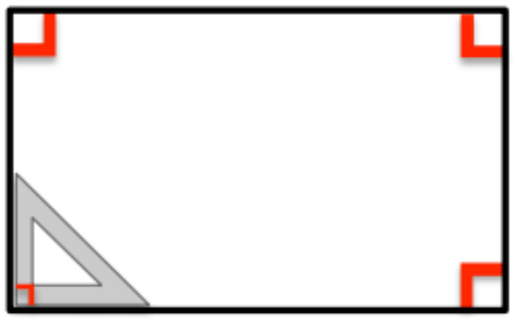

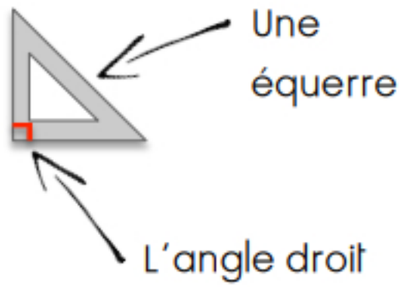

- On trace le petit symbole ⌜ pour noter que l'angle est droit.

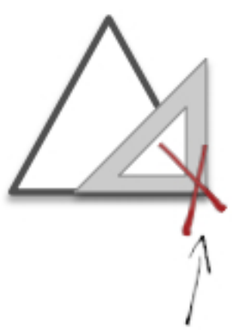

Ce n'est pas un angle droit.

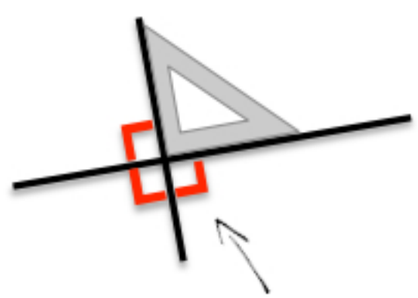

Il y a 4 angles droits.

Les angles droits

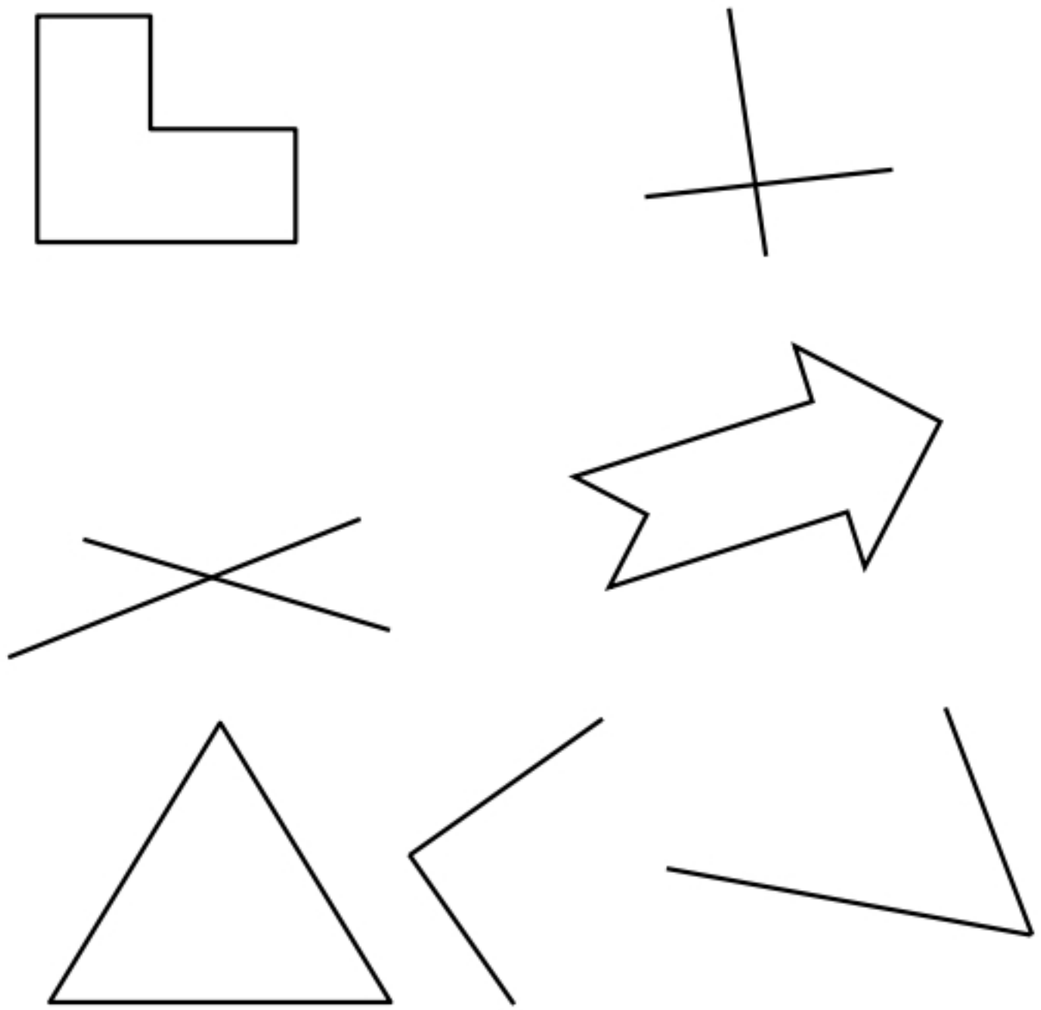

- Pour t'entrainer à la maison. Trouve les angles droits à l'aide de ton équerre .